# Uhrzeiten

*Verbinde.*

| | |
|---|---|
| Es ist viertel vor sechs. | 11 : 30 Uhr |
| Es ist halb drei. | 5 : 45 Uhr |
| Es ist viertel nach acht. | 2 : 30 Uhr |
| Es ist halb zwölf. | 1 : 45 Uhr |
| Es ist viertel vor zwei. | 6 : 15 Uhr |
| Es ist viertel nach sechs. | 8 : 15 Uhr |

*Zeichne die Zeiger der Uhr ein.*

| | |
|---|---|
| 10 : 00 Uhr | Es ist viertel nach eins. |
| 10 : 15 Uhr | Es ist viertel vor fünf. |
| 10 : 30 Uhr | Es ist halb sieben. |
| 10 : 45 Uhr | Es ist viertel vor vier. |