ZEIT-Quiz

- Trage innen die Stunden vom Vormittag ein und außen die Stunden vom Nachmittag!

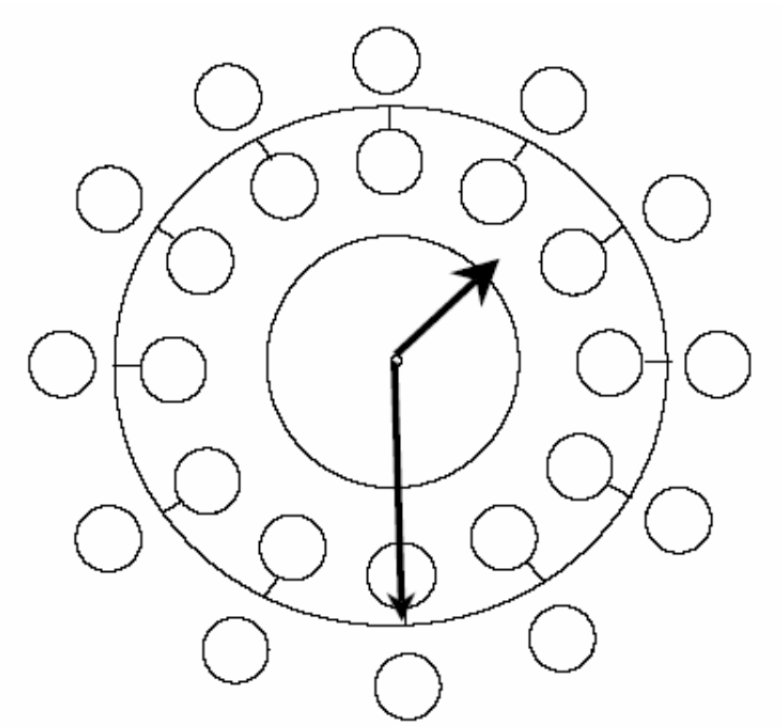

- Schreibe die Uhrzeit auf zwei Arten auf!

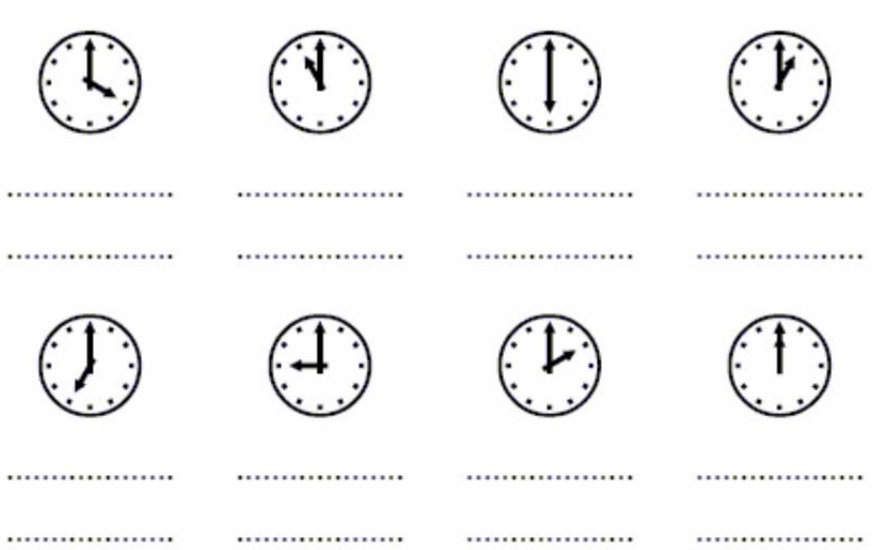

- Zeichne die Uhrzeiger ein!

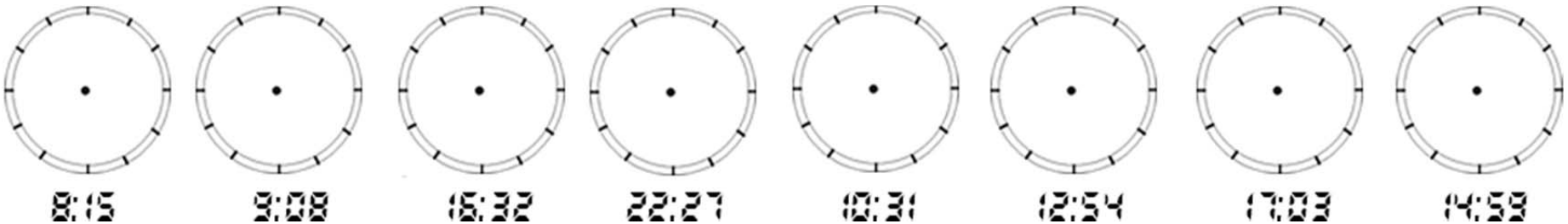