Datum:	Name:

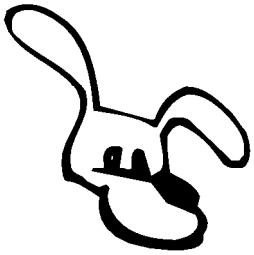

Überprüfungsblatt 1

Schriftliche Rechenverfahren

Schreibe auf und rechne!

1) Addiere 2 017 und 3 301

2) 3 T 0 H 4 Z 8 E + 5 T 2 H 5 Z 3 E

3) dreitausendvierhundertdreiundzwanzig plus zweitausendvierhundertdreizehn 6 P

1)								2)							3)							

Schau genau!

4) 10 000 minus 3 765

5) 7 T 3 H 4 E - 9 H 7 Z 3 E

6) neuntausendfünfhundertzwölf minus sechstausenvierunddreißig 6 P

1)								2)							3)							

Schreibe auf und rechne!

7) Berechne das 24-fache von 345

8) 8 H 0 Z 7 E 6 Z 4

9) fünfhundertsieben mal
dreiundvierzig

6 P

1)								2)							3)							

Dividiere und mach die Probe!
Denke an den Rest!

10) Berechne den 75. Teil von 2 025

11) 6 139 : 29 =

8 P

____/ 26

U: _____